Зафарбуй подані геометричні фігури.

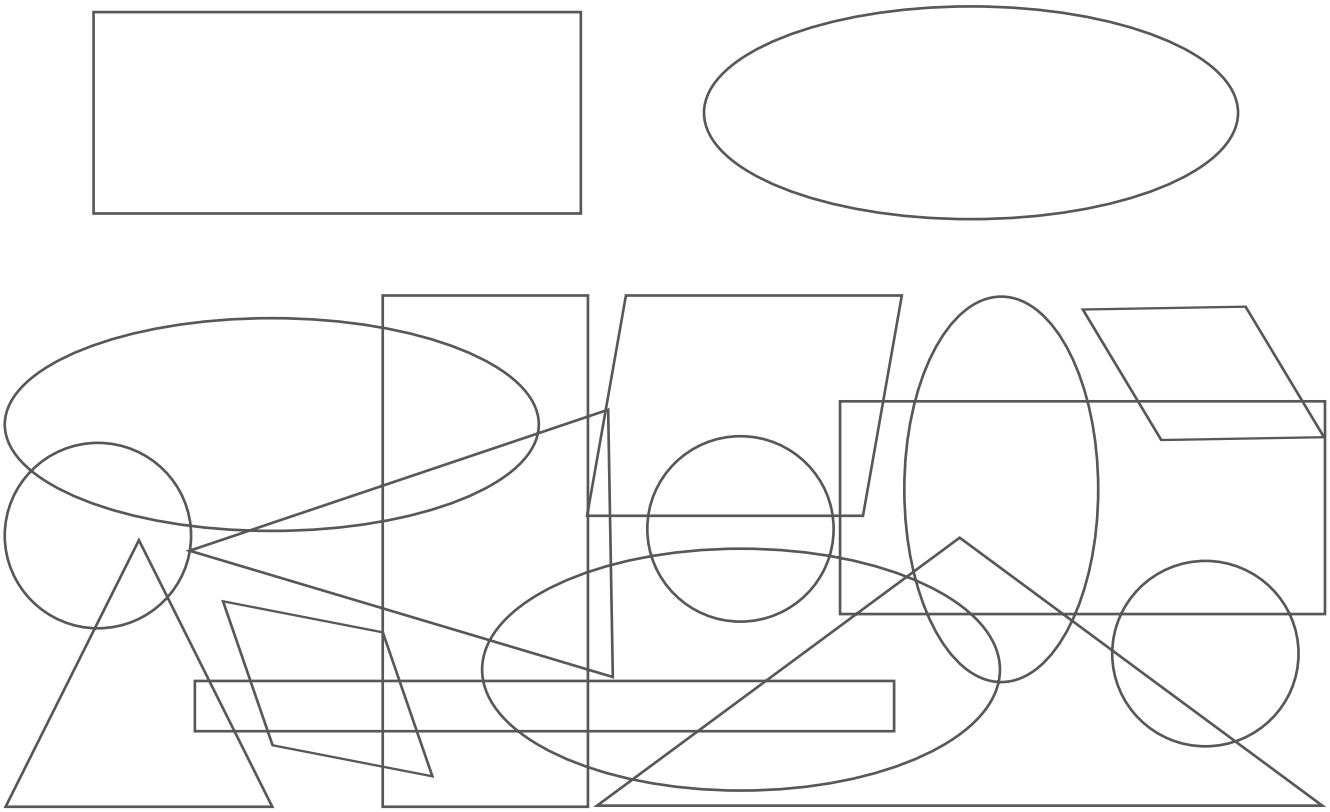

Скільки яблук розрізали на частини?

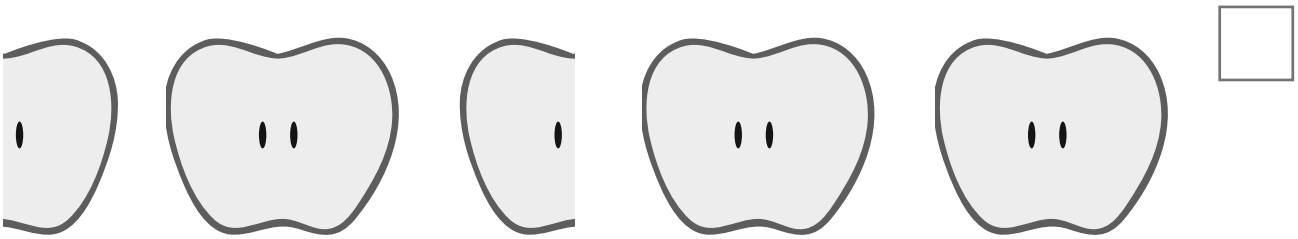

Розфарбуй квадрати в сусідній таблиці за зразком.

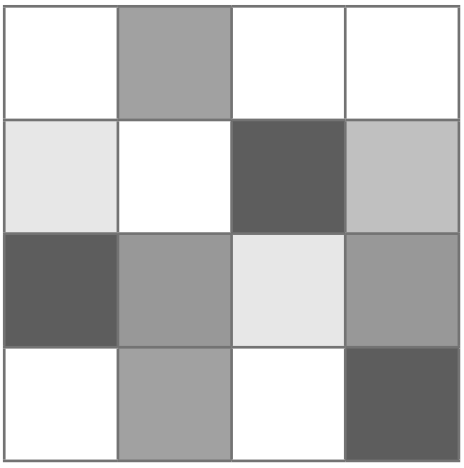

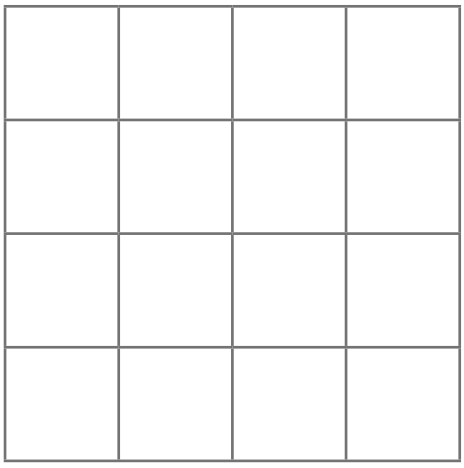

Всі права захищено, виключно для некомерційного використання покупцями основної версії зошита «Цікава математика», видавництво Вільний Вітер, www.vilnyi-viter.com.ua

Всі права захищено, виключно для некомерційного використання покупцями основної версії зошита «Цікава математика», видавництво Вільний Вітер, www.vilnyi-viter.com.ua