Замалюй тварину, яка біжить найшвидше, жовтим кольором, а найповільніше – коричневим.

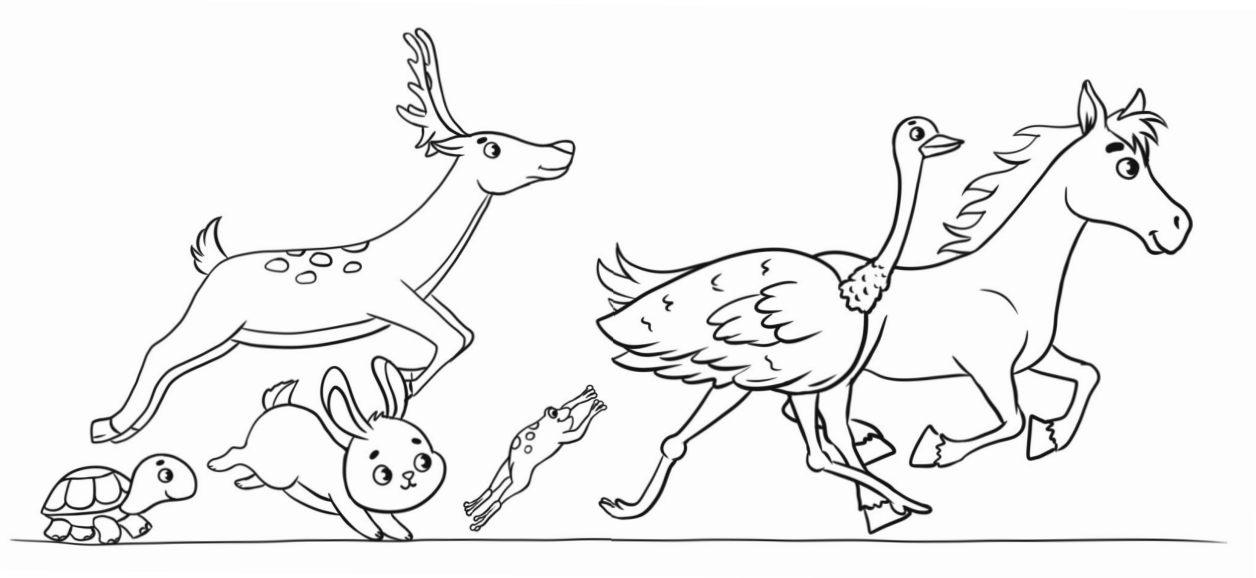

Склади приклади за малюнком.

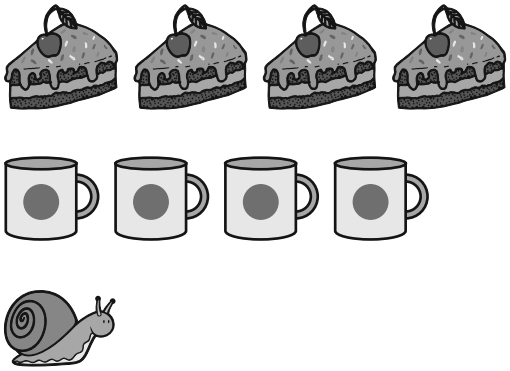

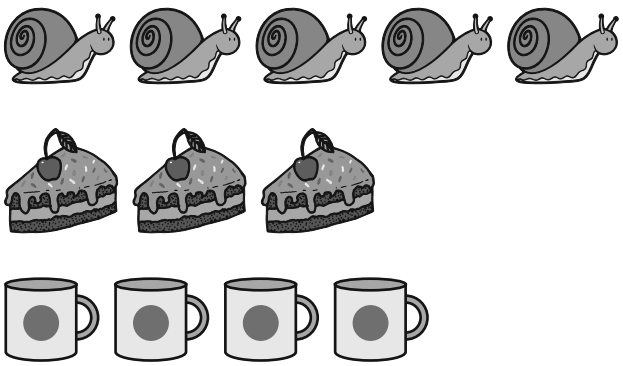

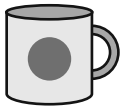	□ + □ = □
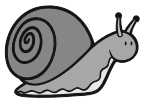	□ + □ = □
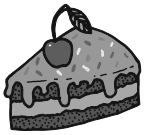	□ + □ = □

Всі права захищено, виключно для некомерційного використання покупцями основної версії зошита «Цікава математика», видавництво Вільний Вітер, www.vilnyi-viter.com.ua

Всі права захищено, виключно для некомерційного використання покупцями основної версії зошита «Цікава математика», видавництво Вільний Вітер, www.vilnyi-viter.com.ua