Скільки трикутників заховалося в кожному малюнку?

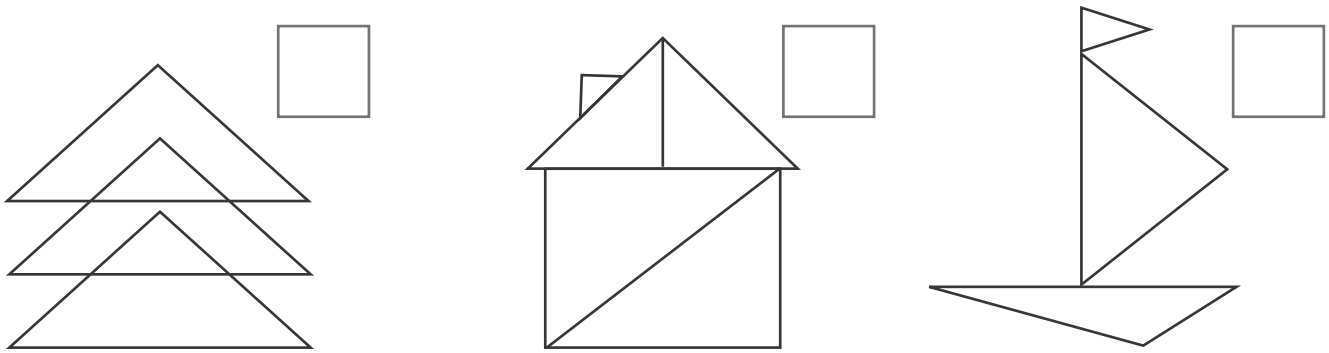

Розклади цукерки у вази так, щоб їх було порівну.

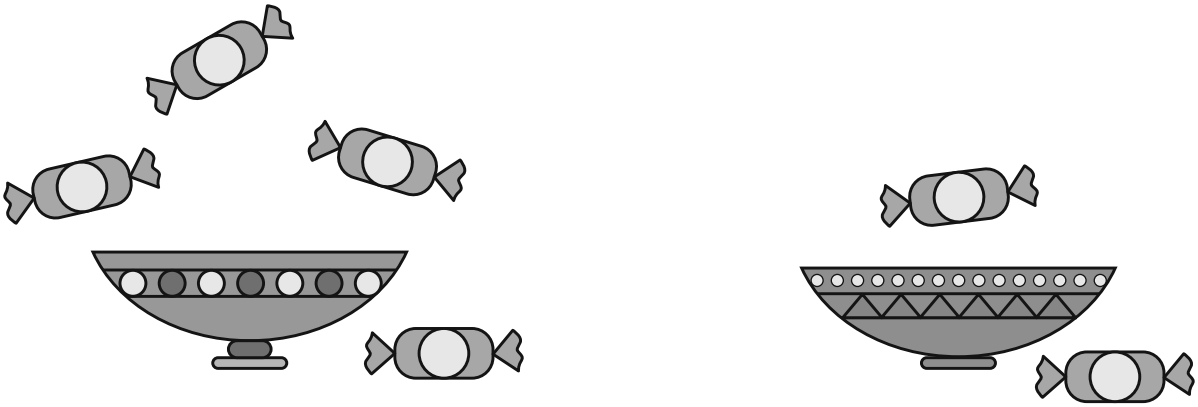

Запам'ятай малюнки.

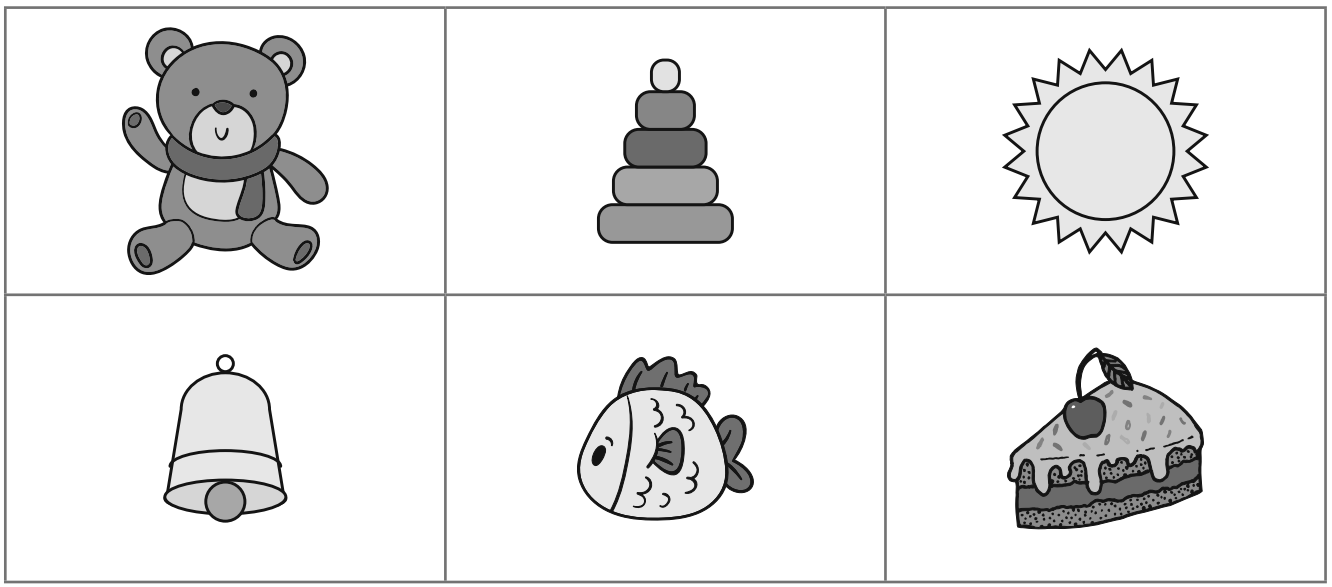

Всі права захищено, виключно для некомерційного використання покупцями основної версії зошита «Цікава математика», видавництво Вільний Вітер, www.vilnyi-viter.com.ua

Всі права захищено, виключно для некомерційного використання покупцями основної версії зошита «Цікава математика», видавництво Вільний Вітер, www.vilnyi-viter.com.ua