Зафарбуй найширший місток у жовтий колір, а найвужчий – у коричневий.

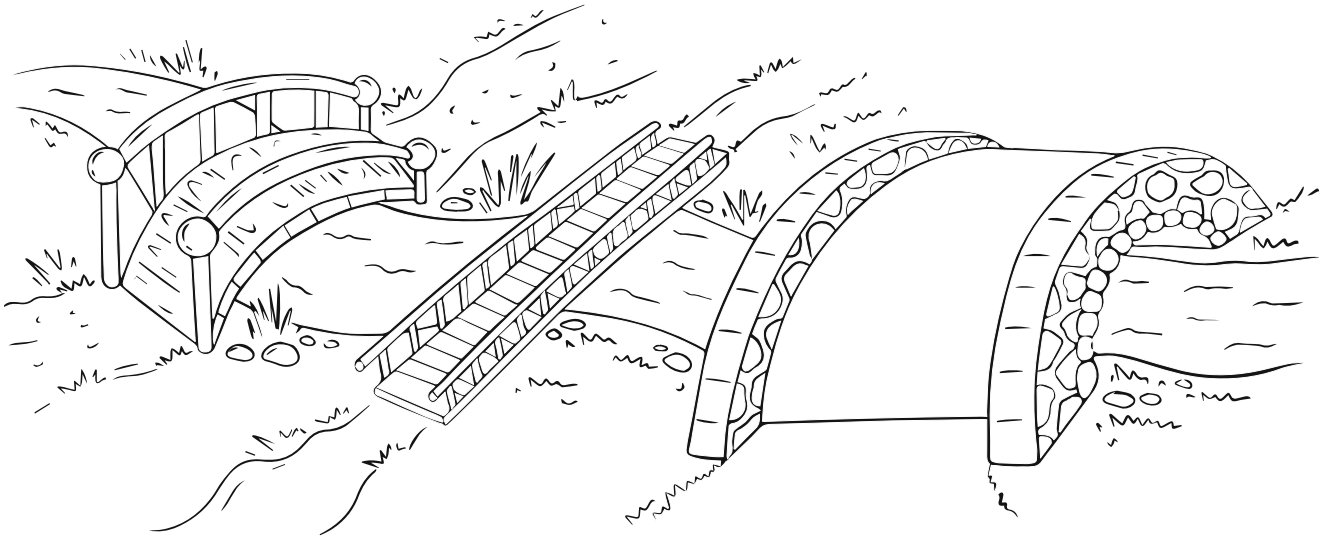

Склади приклади за малюнком.

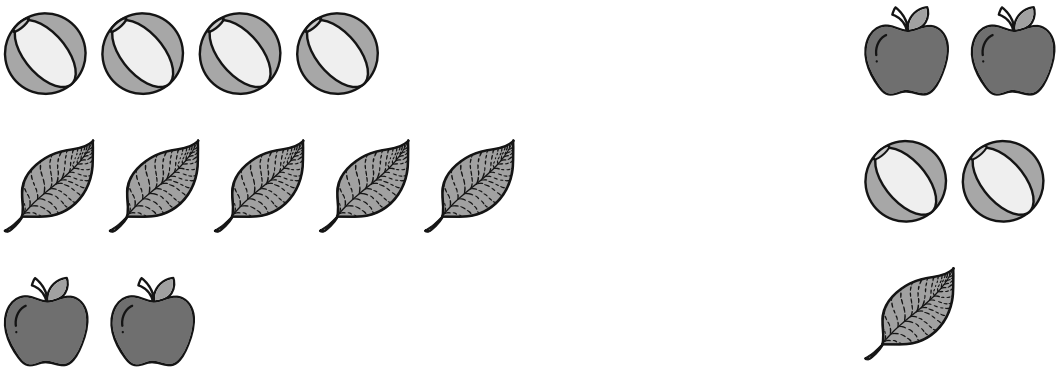

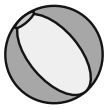	□ + □ = □
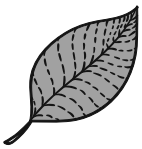	□ + □ = □
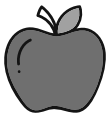	□ + □ = □

Всі права захищено, виключно для некомерційного використання покупцями основної версії зошита «Цікава математика», видавництво Вільний Вітер, www.vilnyi-viter.com.ua

Всі права захищено, виключно для некомерційного використання покупцями основної версії зошита «Цікава математика», видавництво Вільний Вітер, www.vilnyi-viter.com.ua