Цифра 6

6 6 6 6

6 6 6

6 6 6 6

1 2 3 4 5 6 :

6 5 4 3 2 1 :

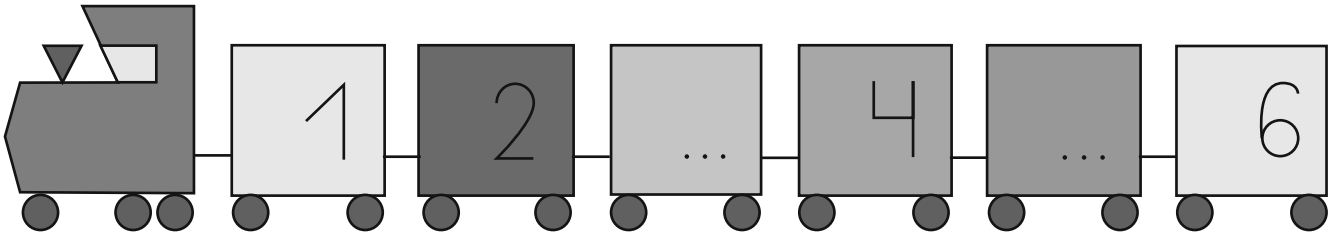

Напиши пропущені номери вагонів.

Розфарбуй у кожному рядочку стільки предметів, скільки вказує цифра.

4	
5	
6	
2	

Всі права захищено, виключно для некомерційного використання покупцями основної версії зошита «Цікава математика», видавництво Вільний Вітер, www.vilnyi-viter.com.ua

Всі права захищено, виключно для некомерційного використання покупцями основної версії зошита «Цікава математика», видавництво Вільний Вітер, www.vilnyi-viter.com.ua